Öğrencinin;
Adı Soyadı : .....
Sınıfı : .....

Doğru Parçası ve Doğru Parçası Modelleri

Doğru parçası, iki nokta arasındaki tüm noktaların birleşimidir. İki ucu da sınırlıdır, uzatılamaz.

1. Aşağıda verilen örneklerden doğru parçası modeli olanları işaretleyelim.

- ❍ Çubuk veya kalem makarna
- ❍ Tahta merdiven basamağı
- ❍ Merdane
- ❍ Ucu açılmamış kalem
- ❍ Ağaç
- ❍ Güneş ışığı
- ❍ Pipet
- ❍ Televizyon anteni
- ❍ Tren rayı
- ❍ Köprü
- ❍ Mum ışığı
- ❍ Bir arabanın egsozundan çıkan duman

2.

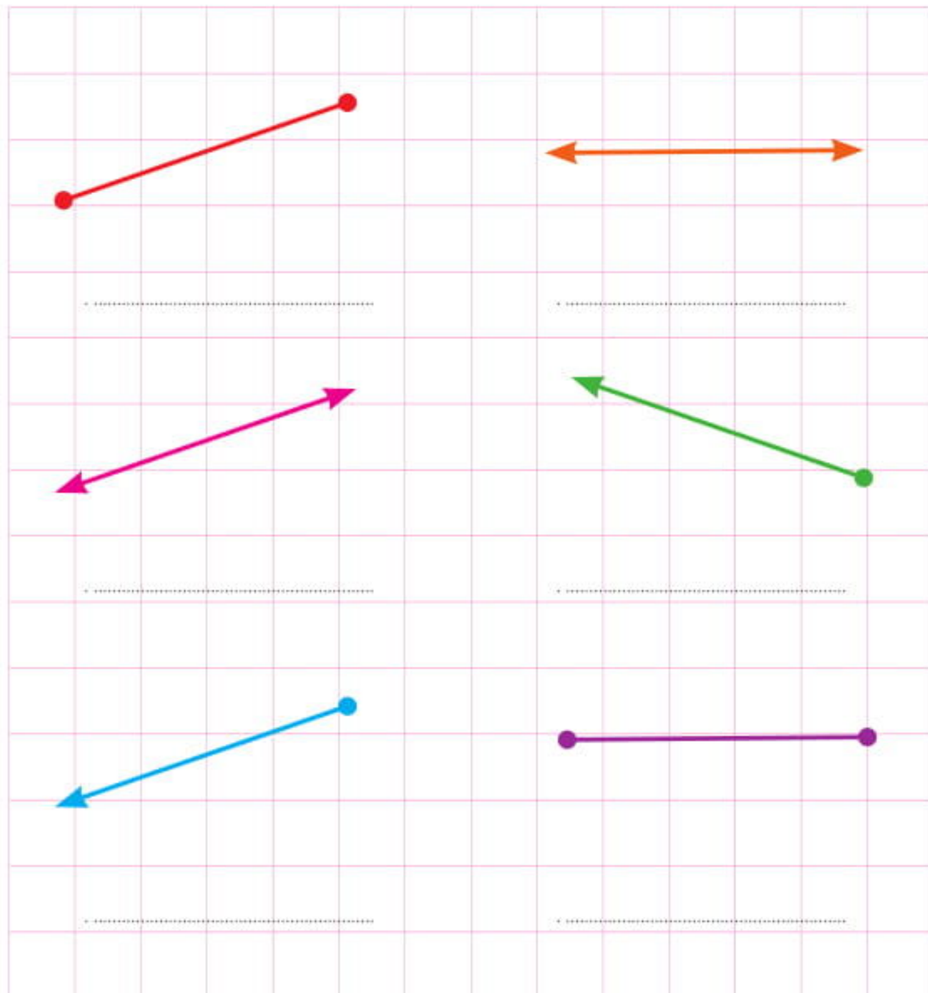

Aşağıdaki çizgi modellerinin altlarına, "doğru", "ışın", "doğru parçası" terimlerinden uygun olanlarını yazalım.

3. Aşağıdaki kareli kağıda, cetvel kullanarak, istenilen ölçülerde doğru parçaları çizelim.

- 2 cm
- 5 cm
- 7 cm

Hakim Yayıncılık

4.

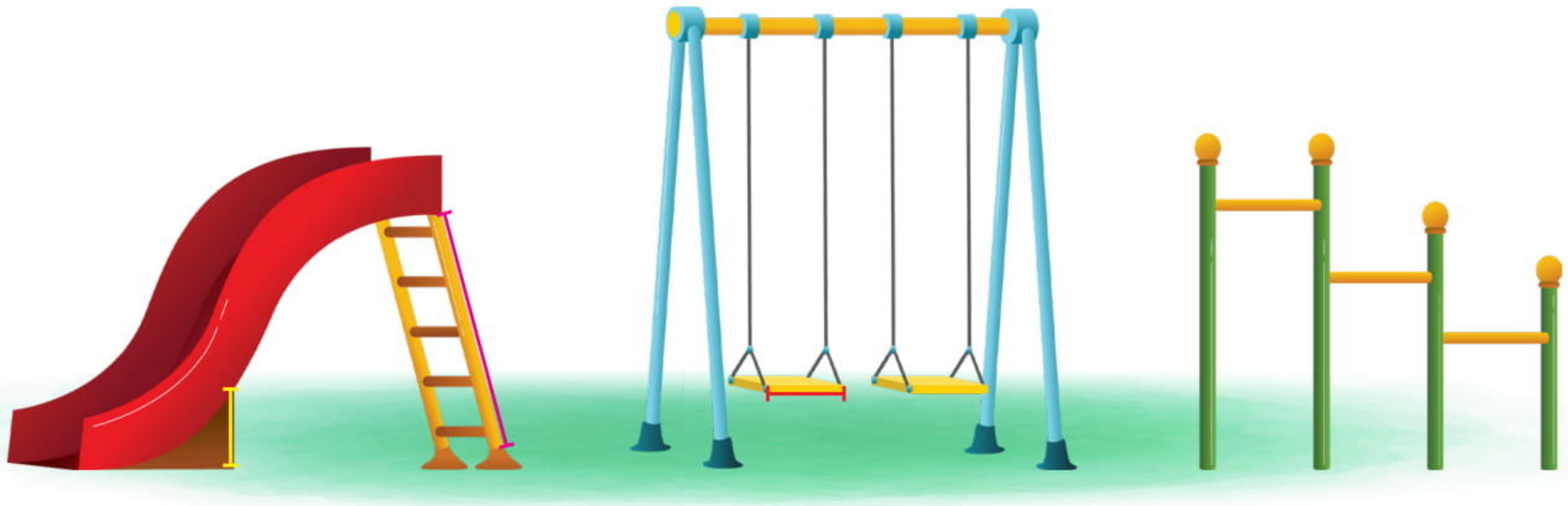

Aşağıdaki görselde dikey, yatay ve eğik doğru parçaları modellerini örnekteki gibi çizerek gösterelim.

5.

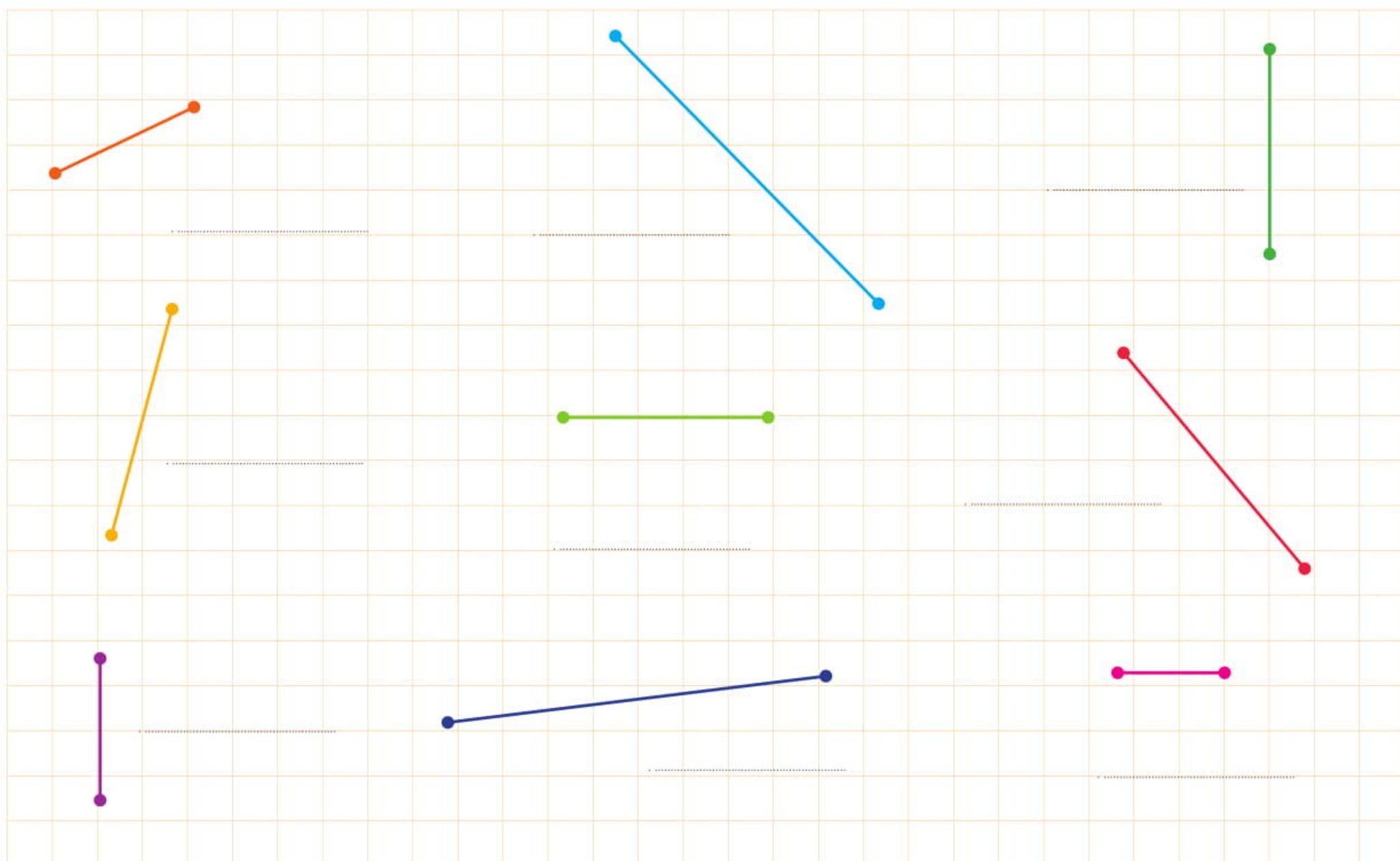

Aşağıdaki doğru parçası modellerinin dikey, yatay ya da eğik mi olduklarını belirleyerek noktalı yerlere yazalım.

6. Aşağıdaki kareli kağıda, cetvel kullanarak, istediğimiz boyutlarda dikey, yatay ve eğik doğru parçası modelleri çizelim.

Öğrencinin;
Adı Soyadı : .....
Sınıfı : .....

Öğrendiklerimizi Pekiştirelim - 6

1.

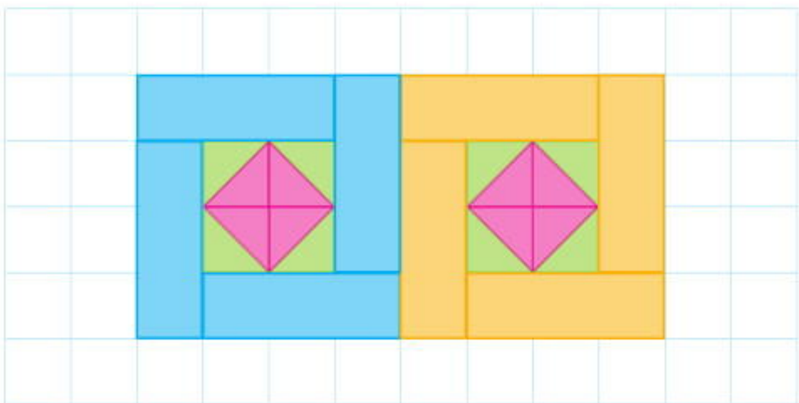

Yukarıdaki kaplamada aşağıdaki şekillerden hangisi kullanılmamıştır?

A. 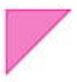
B. 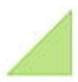
C. 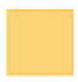

2.

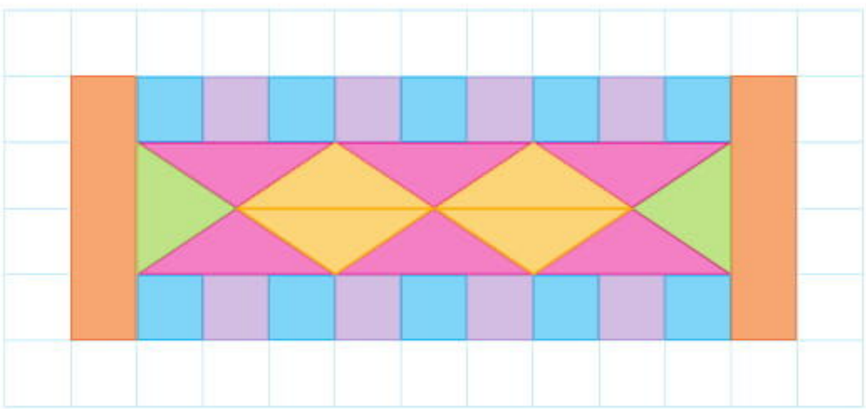

Yukarıdaki kaplamada kullanılan şekillerin sayıları aşağıdaki şekillerden hangisinde doğru verilmiştir?

A. 4 dikdörtgen, 16 kare, 9 üçgen
B. 2 dikdörtgen, 16 kare, 10 üçgen
C. 2 dikdörtgen, 18 kare, 12 üçgen

3. Aşağıdakilerden hangisi bir nokta modeli değildir?

A. 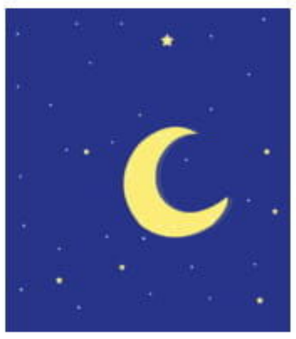
B. 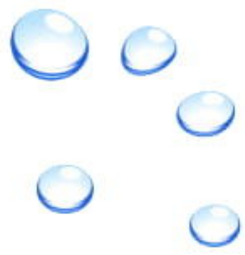
C. 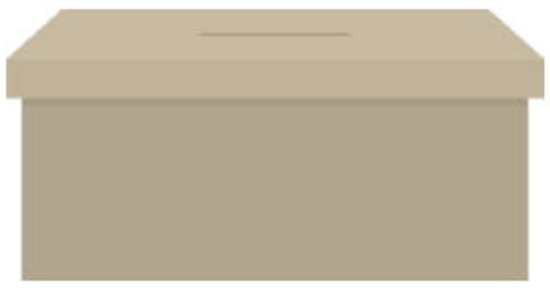

4. Çubuk makarna aşağıdakilerden hangisine model olarak gösterilebilir?

A. Işın
B. Doğru parçası
C. Doğru

5. Aşağıdakilerden hangisi bir doğru parçası modelidir?

A. 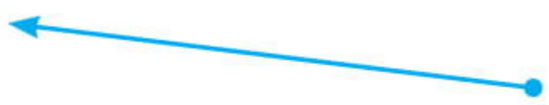
B. 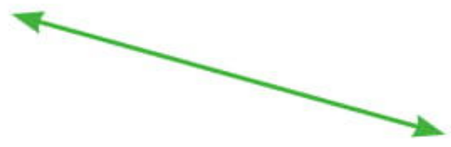
C. 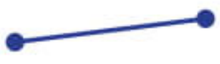

Hakim Yayıncılık

6. Aşağıdaki harflerden hangisinin açısı yoktur?

A. F B. C C. Z

7. 4 Yandaki rakamın kaç açısı vardır?

A. 2 B. 4 C. 6

8. Aşağıdaki nesnelerden hangisinin açısı yoktur?

A. 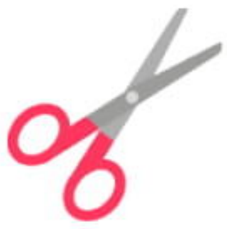

B. 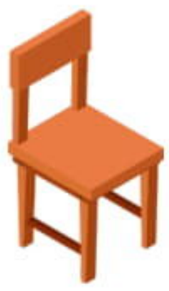

C. 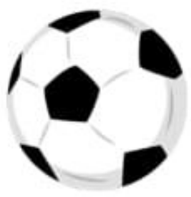

9. 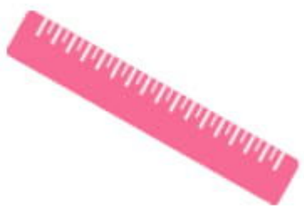 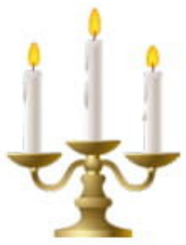 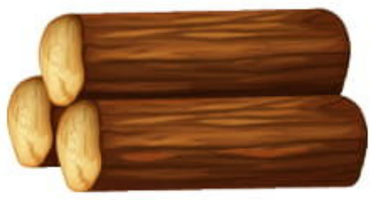

Yukarıdaki görsellerde aşağıdakilerden hangisi için bir örnek verilmemiştir?

A. Işın

B. Doğru parçası

C. Doğru

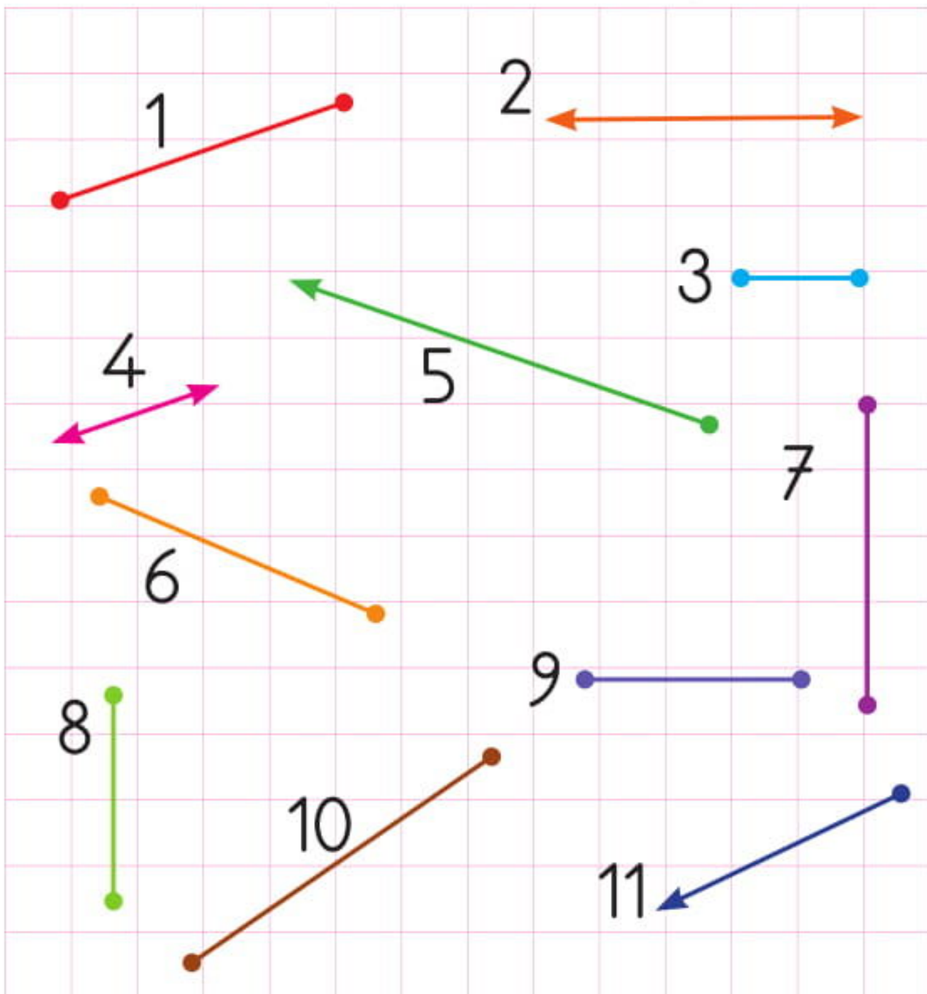

Aşağıdaki soruları kareli kağıda çizilmiş şekillere göre cevaplayalım.

10. Kaç tane doğru parçası vardır?

A. 3 B. 5 C. 7

11. Kaç numaralı doğru parçaları dikeydir?

A. 1, 3 ve 5 B. 3 ve 9

C. 7 ve 8

12. Kaç numaralı doğru parçaları yataydır?

A. 2 ve 3 B. 3 ve 9

C. 5 ve 11

13. Kaç numaralı doğru parçaları eğridir?

A. 1, 6 ve 10 B. 1, 5 ve 11

C. 4, 5 ve 10

Hakim Yayıncılık